Рассмотри картинки и реши примеры.

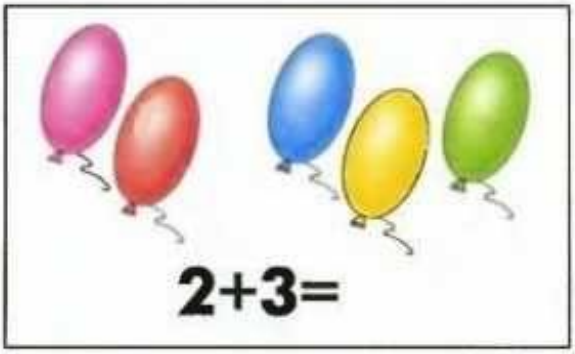

2+3=

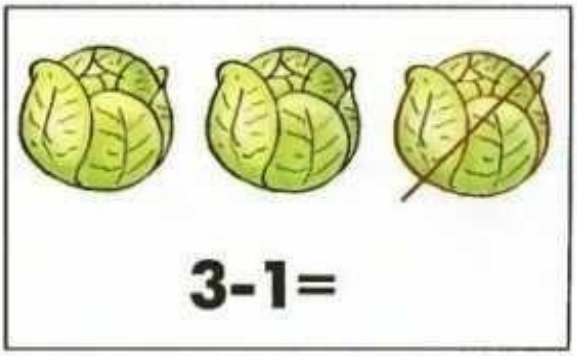

3-1=

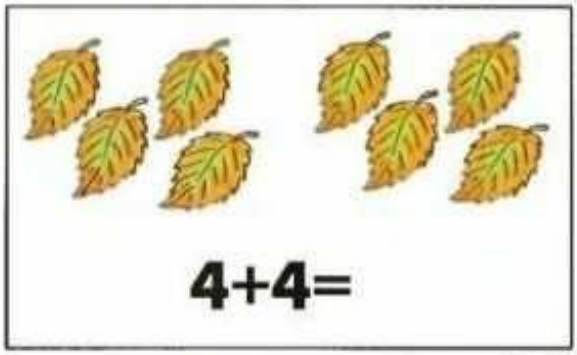

4+4=

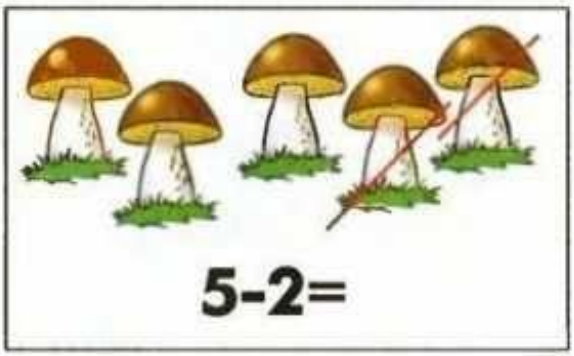

5-2=

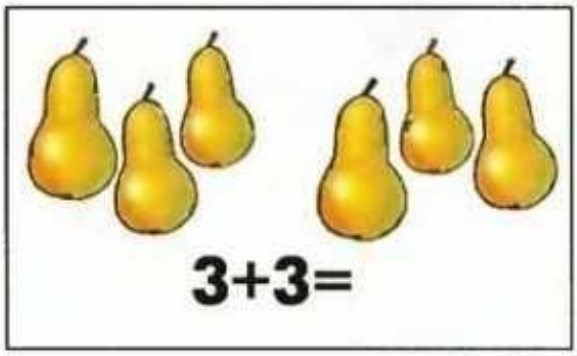

3+3=

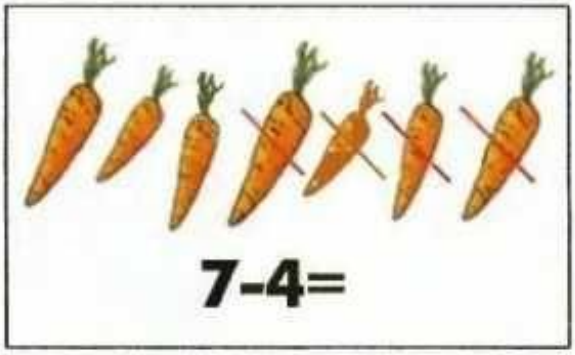

7-4=

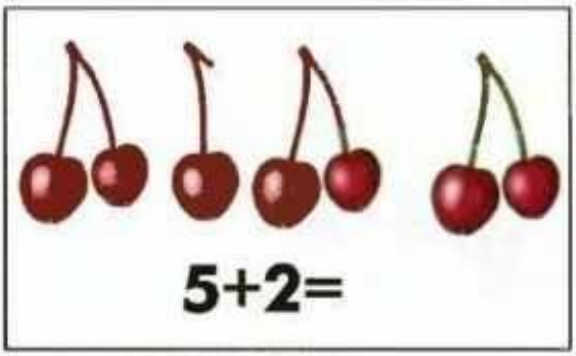

5+2=

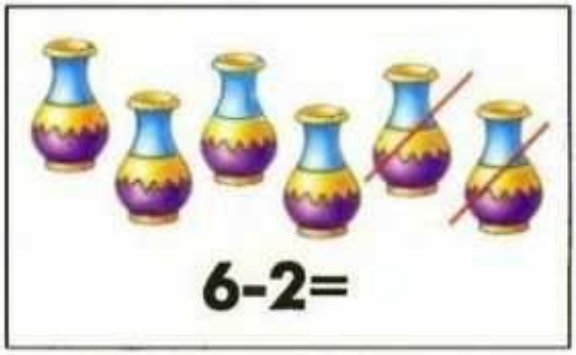

6-2=

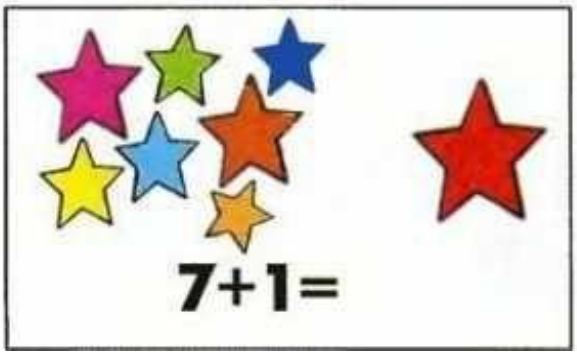

7+1=

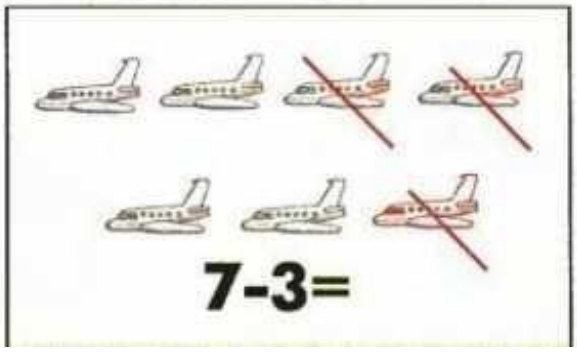

7-3=